Ćwiczenia percepcji wzrokowej

Ćwiczenie 1

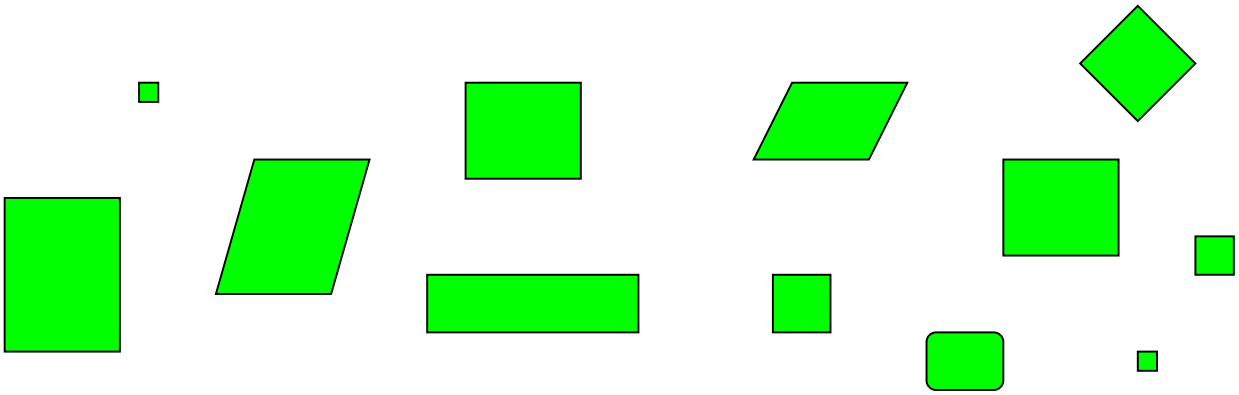

Obrysuj wszystkie kwadraty.

Ćwiczenie 2

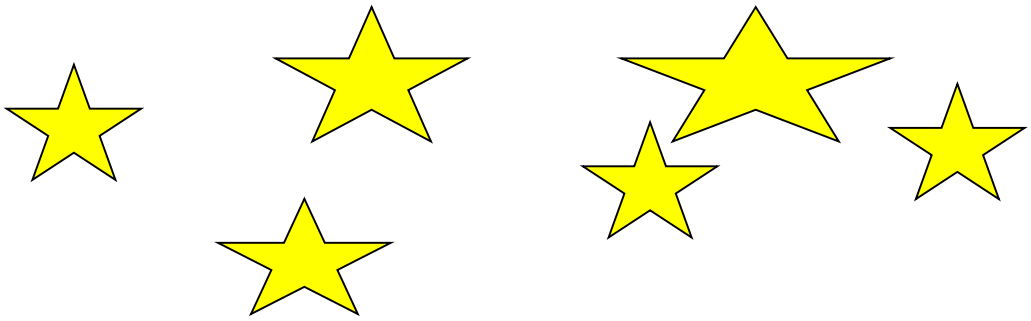

Które gwiazdy, przedstawione na rysunku są tej samej wielkości?

Ćwiczenie 3

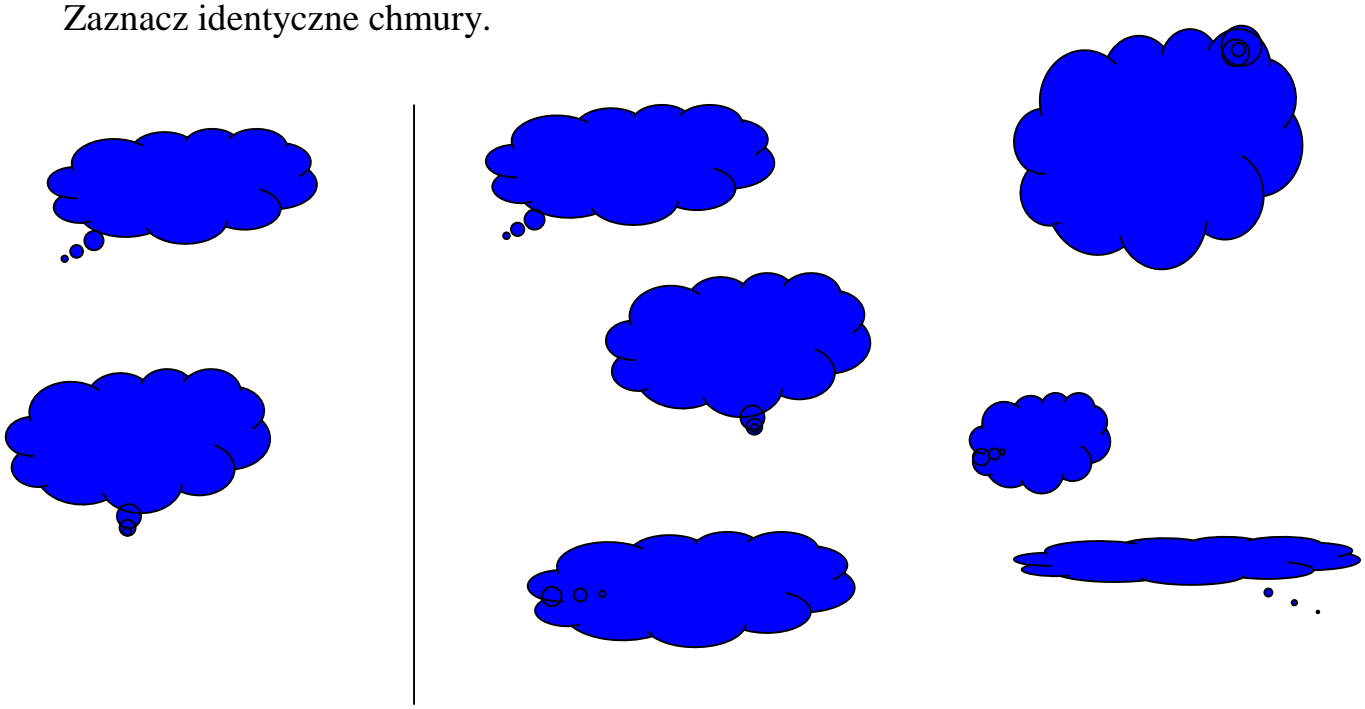

Zaznacz identyczne chmury.

Ćwiczenie 4

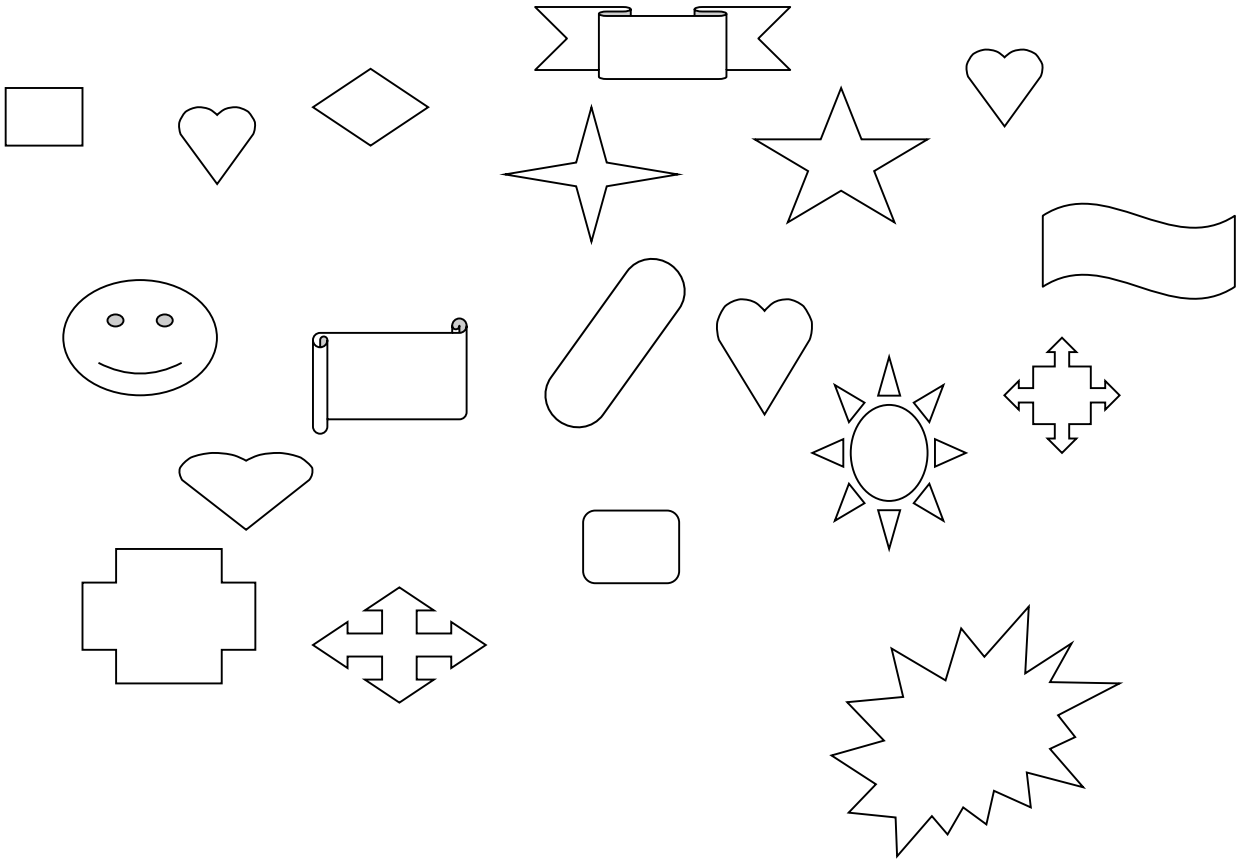

Wśród wielu przedmiotów wskaż te, o takim samym kształcie.